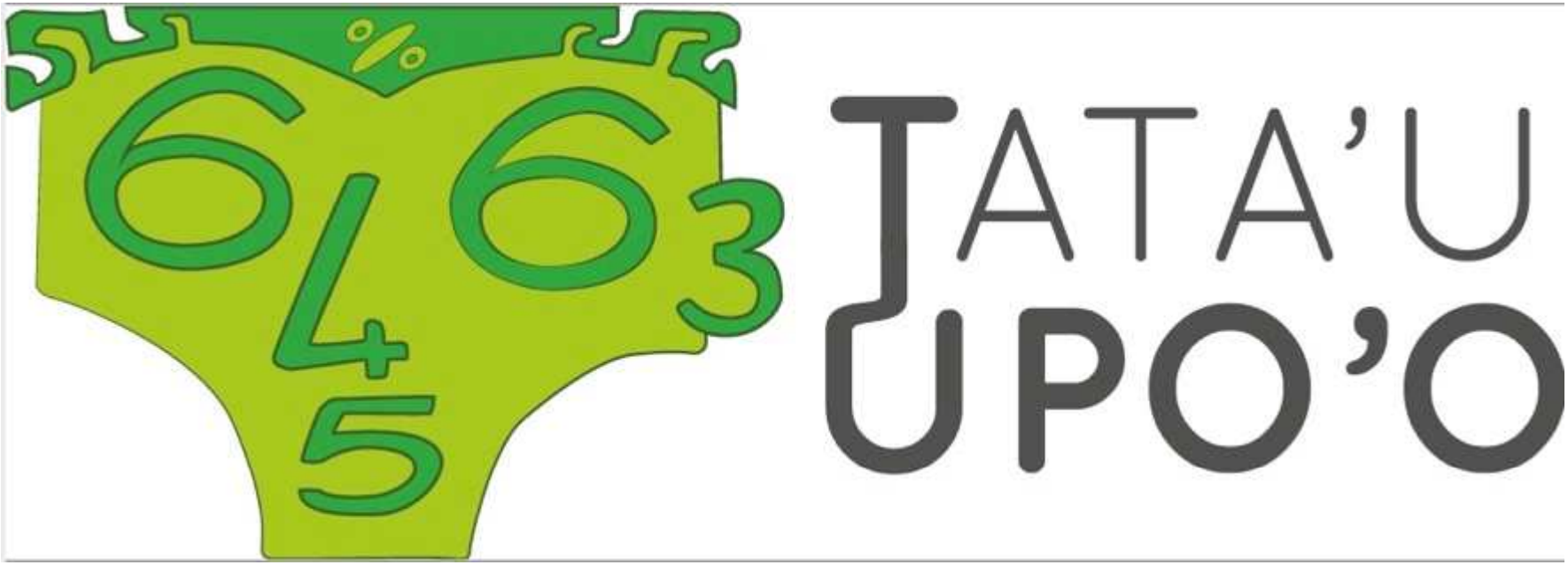
JATA'U
UPO'O

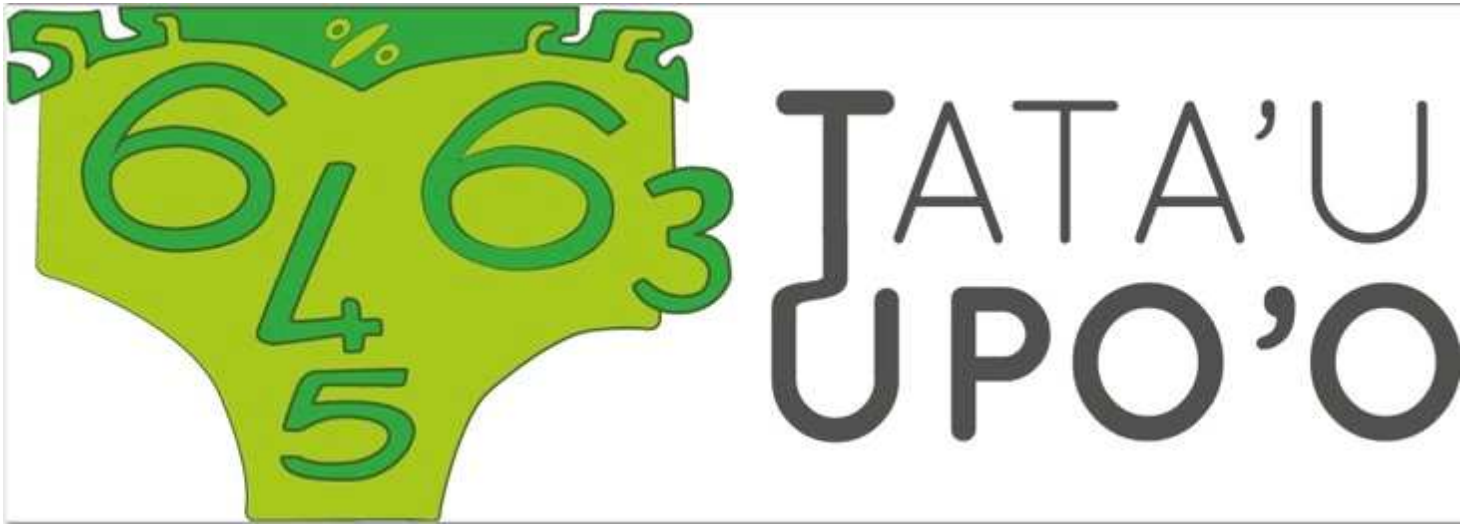

Corrigé

15 secondes

31

1.

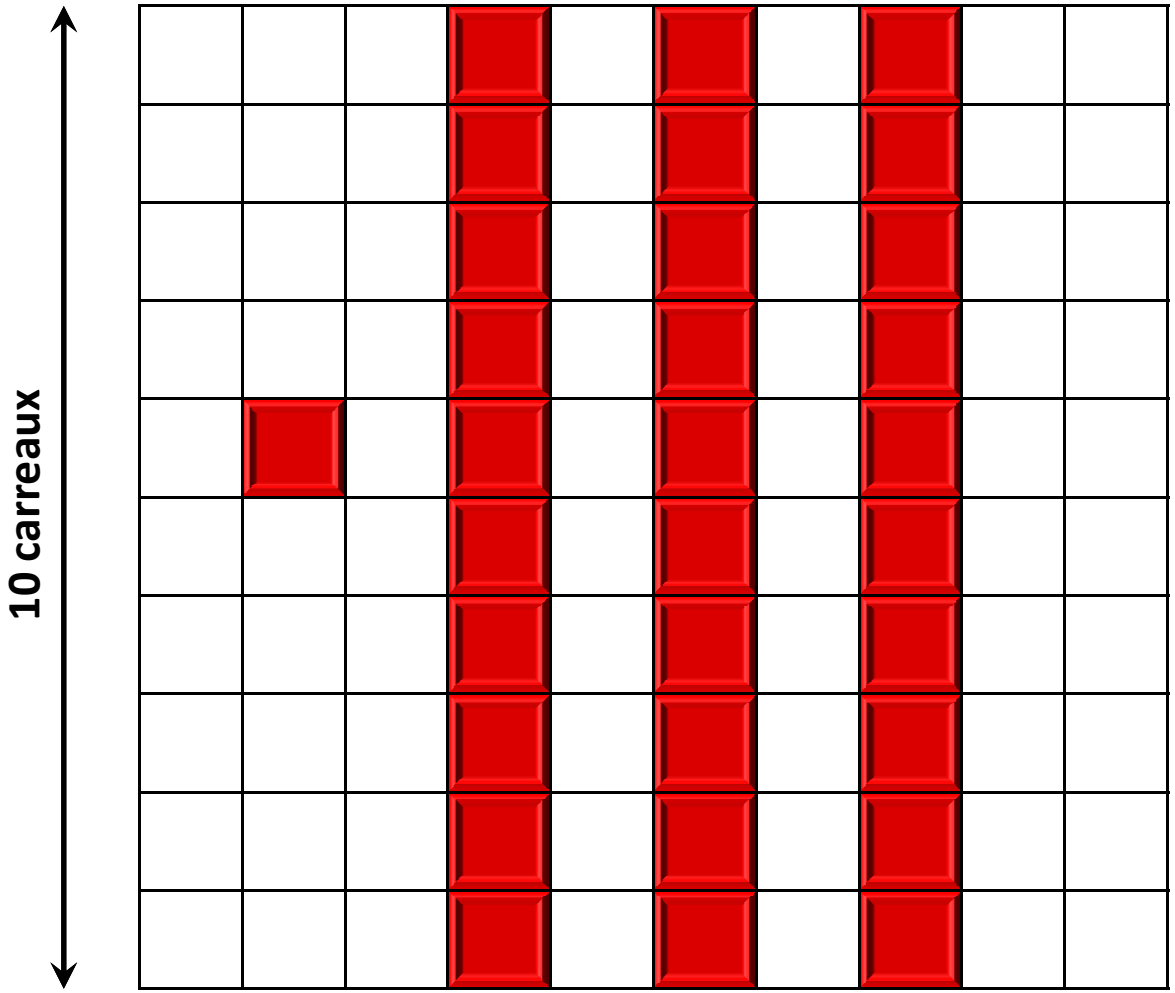

Combien de carreaux rouges ?

15 secondes

2.

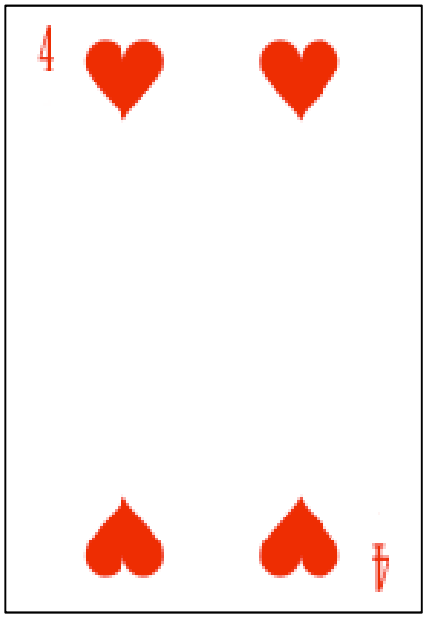

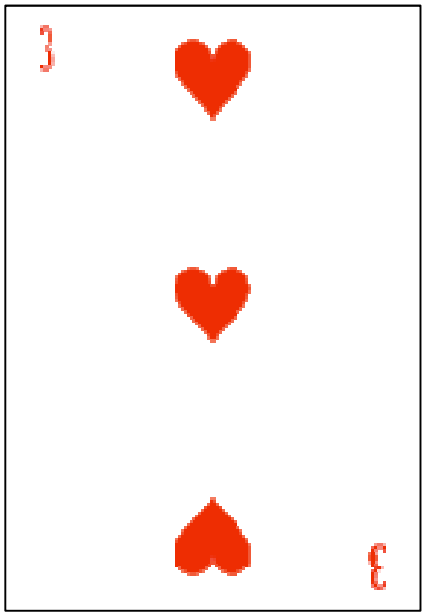

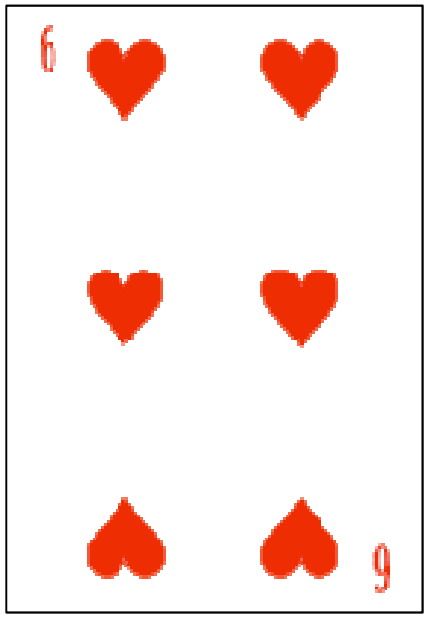

4+3+6 = **13**

Combien de cœurs ?

10 secondes

3.

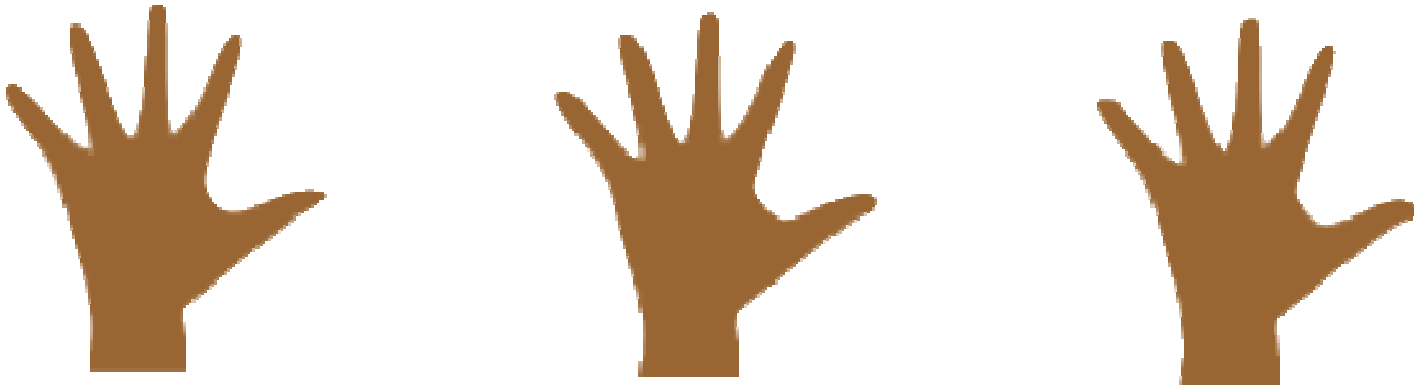

$3 \times 5 = \mathbf{15}$

Combien de doigts levés ?

140 g

20 secondes

4.

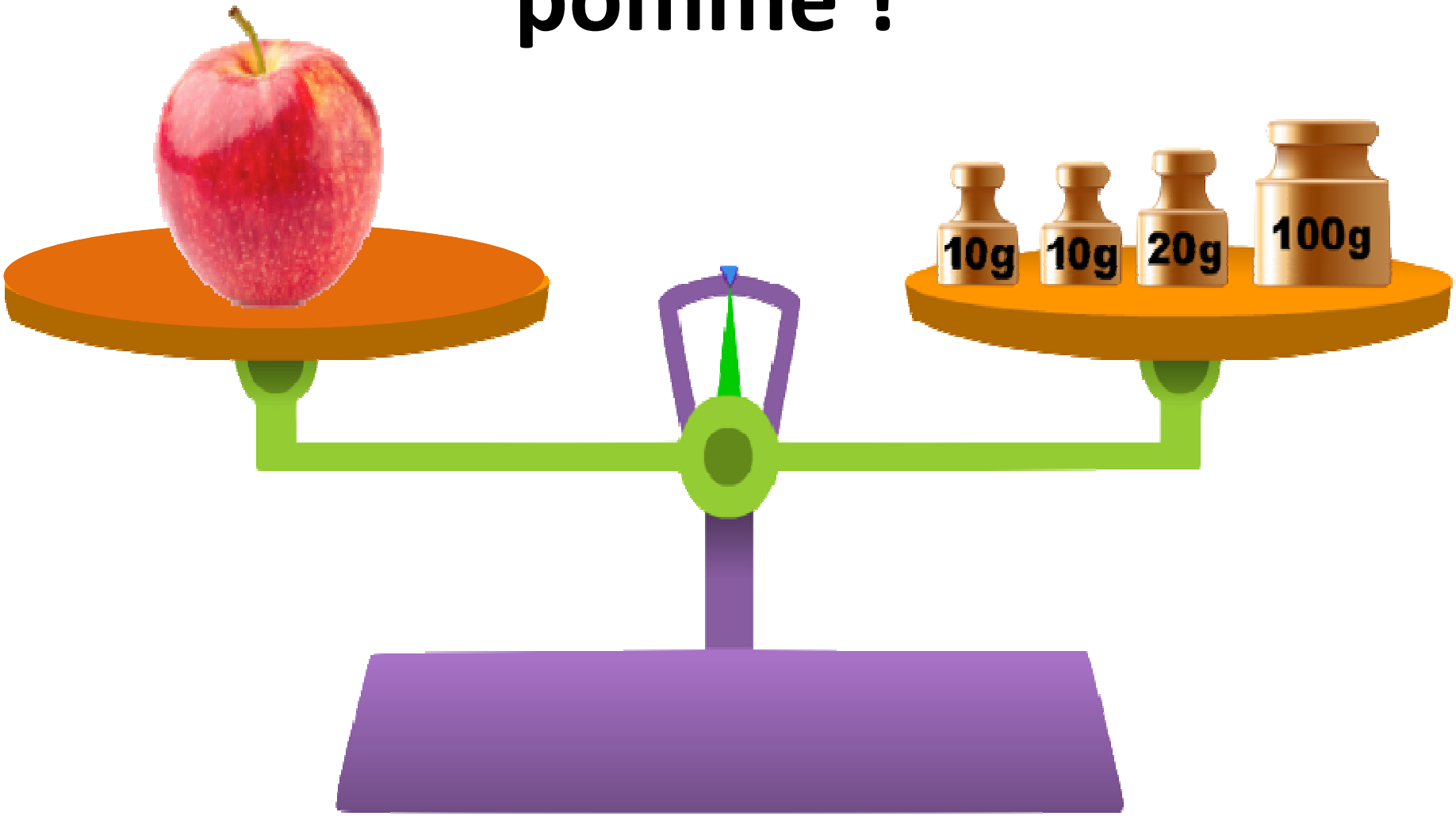

Quelle est la masse de la pomme ?

10 secondes

5.

15

$$7 + 8$$

15 secondes

4h30

6.

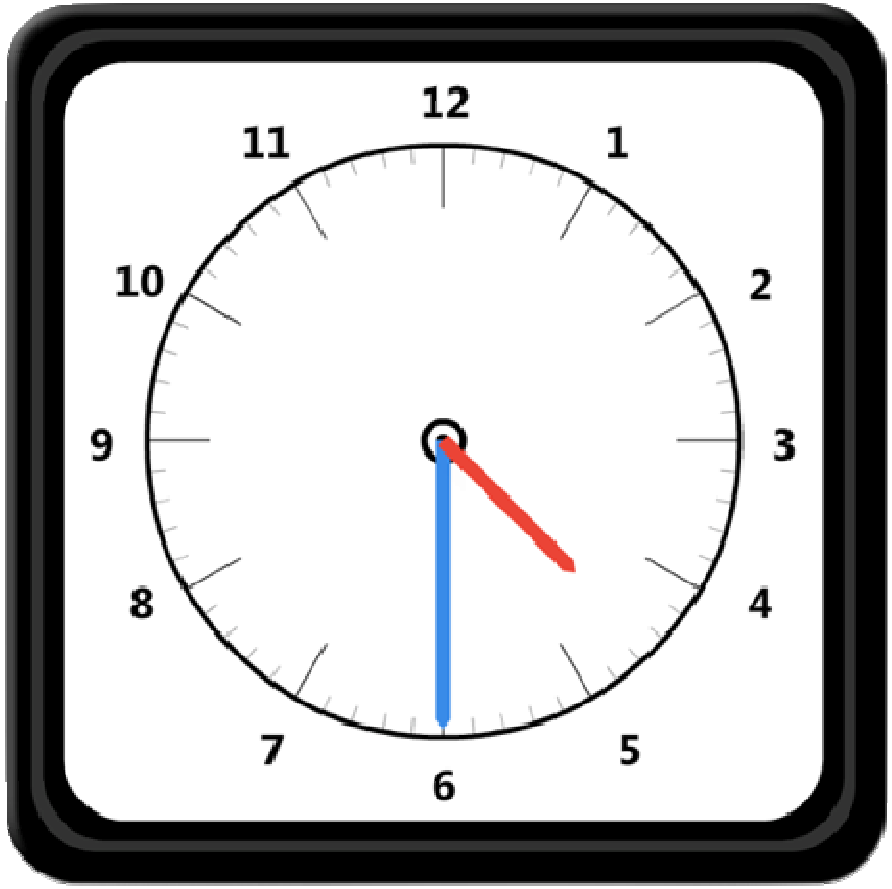

Quelle heure est-il ?

15 secondes

7. 3+2+5=10

Combien de points ?

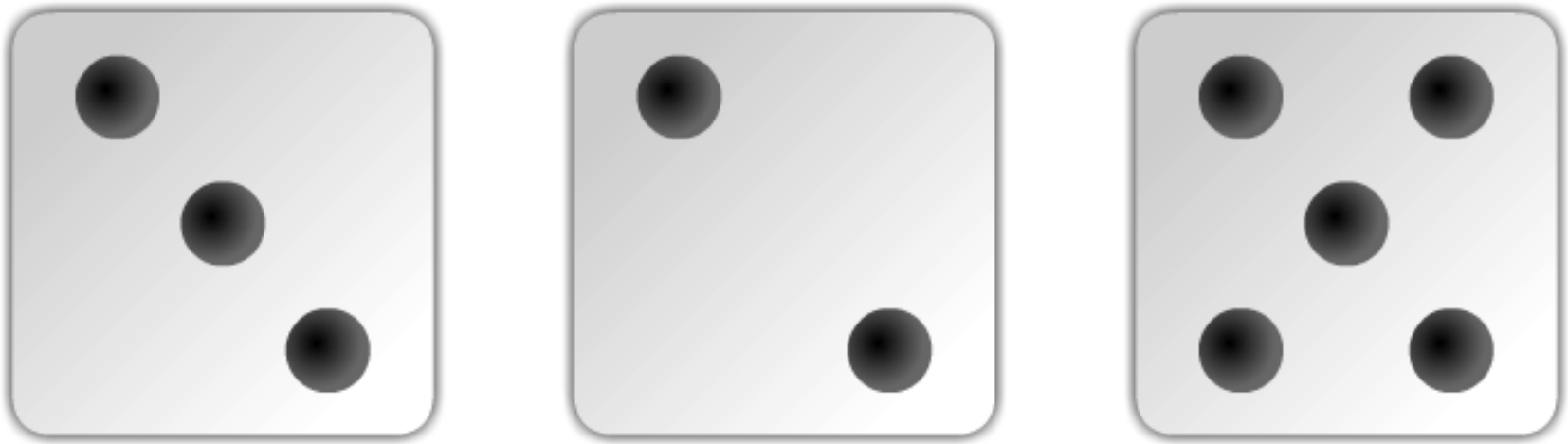

15 secondes

8. 12 – 2 = 10 cm

Combien mesure le coquillage ?

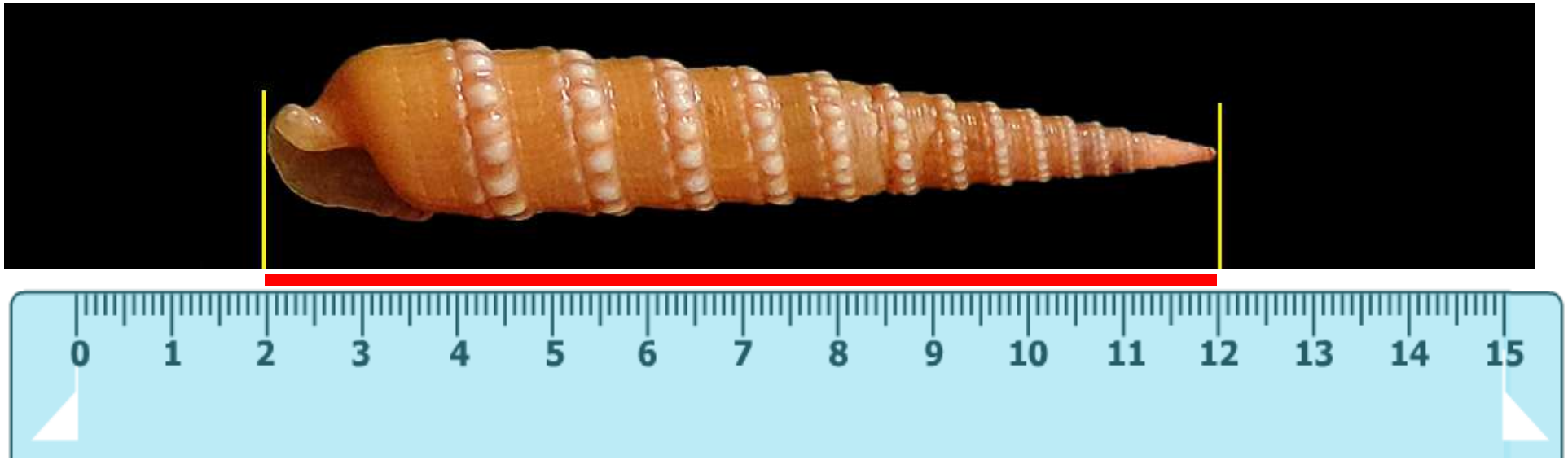

10 secondes

9.

18

Le double de 9

15 secondes

10.

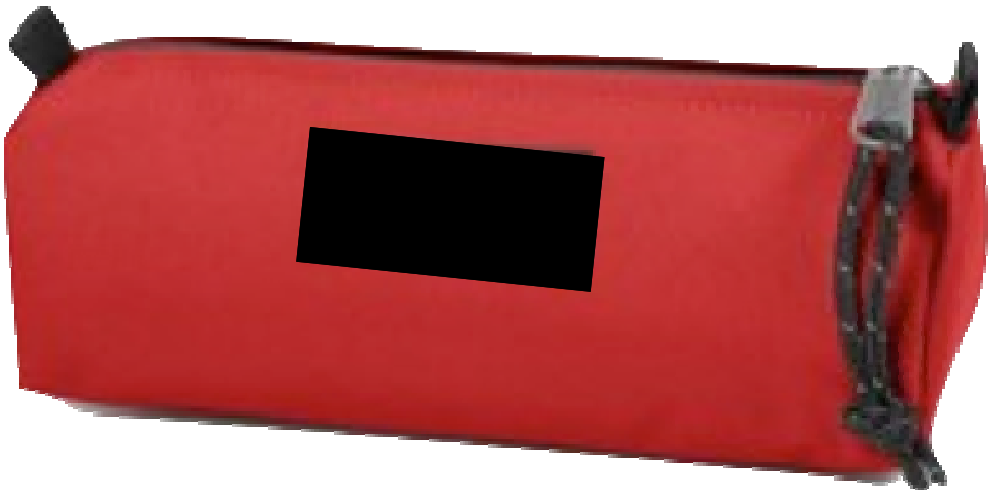

5-3 = **2**

Dans la trousse, il y a 5 stylos.
Des stylos rouges et 3 stylos bleus.
Combien de stylos rouges ?

10 secondes

11. 40

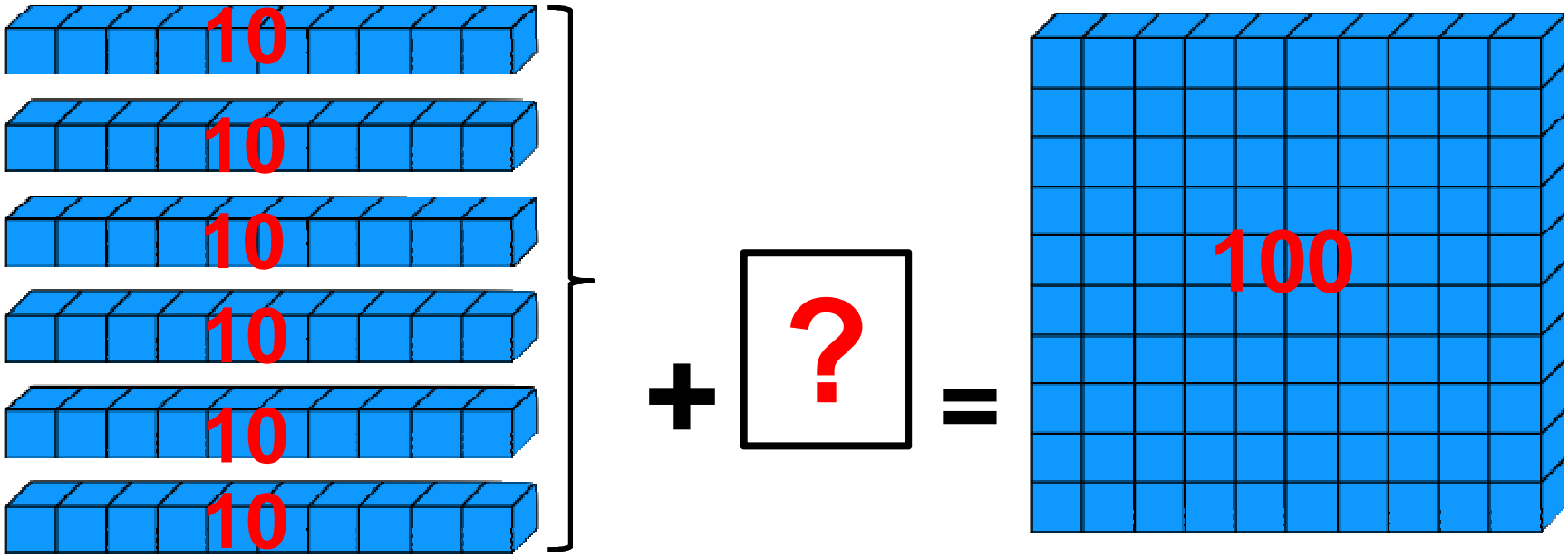

Pour trouver 100, combien de cubes faut-il ajouter ?

20 secondes

12.

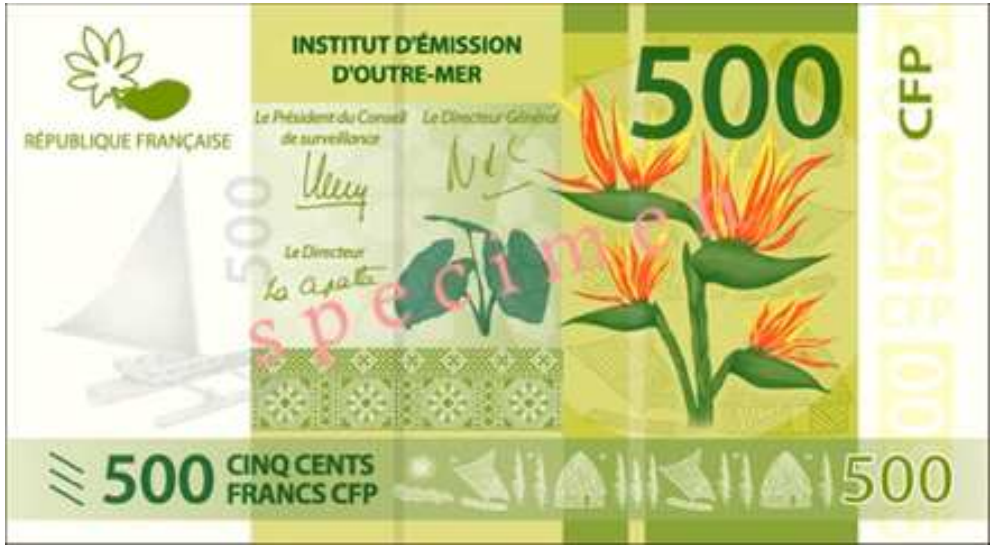

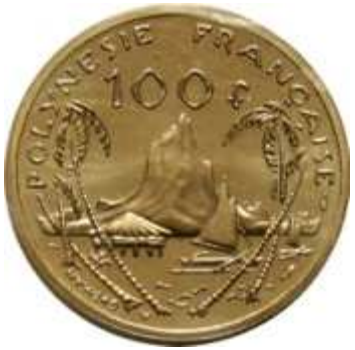

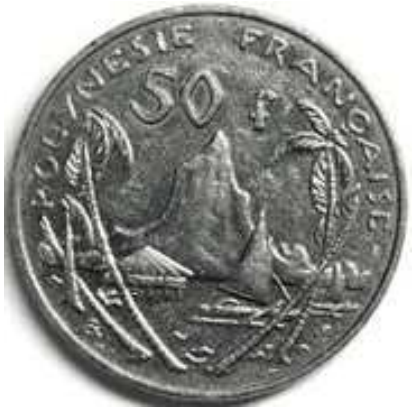

350 F

Combien manque-t-il pour avoir 1000 F ?

20 secondes

13.

2 018

2 117 – 99

20 secondes

14.

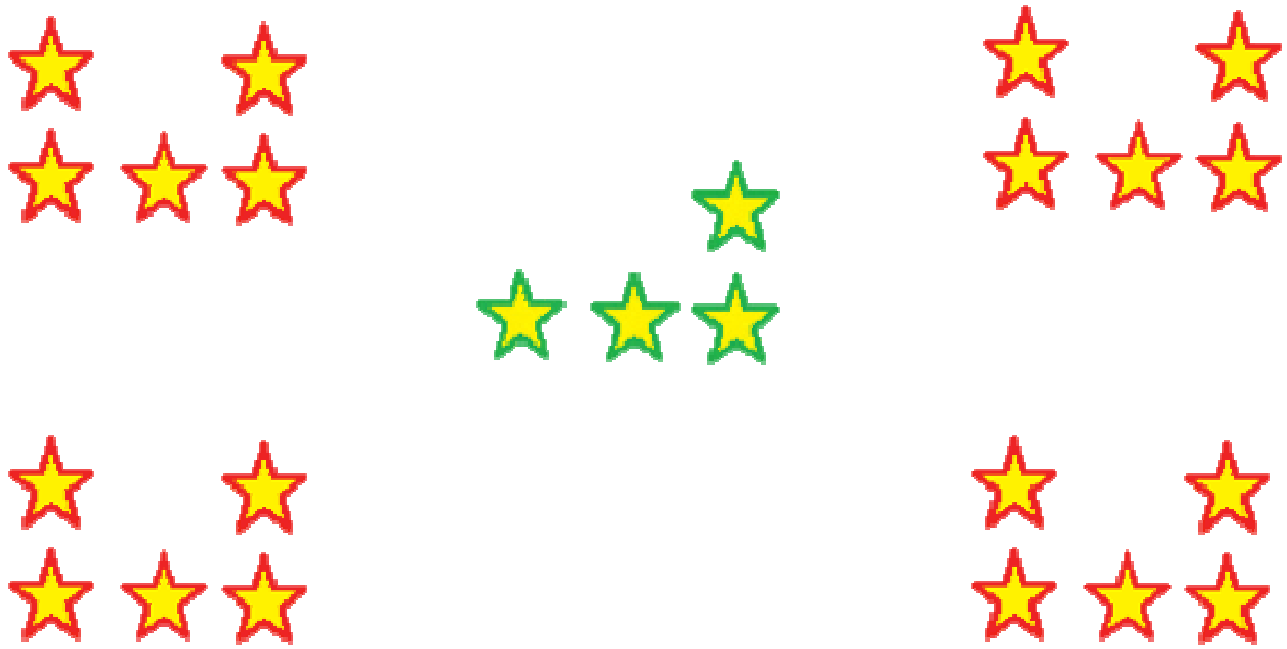

$4 \times 5 + 4 = \mathbf{24}$

Combien d’étoiles ?

30 secondes

15.

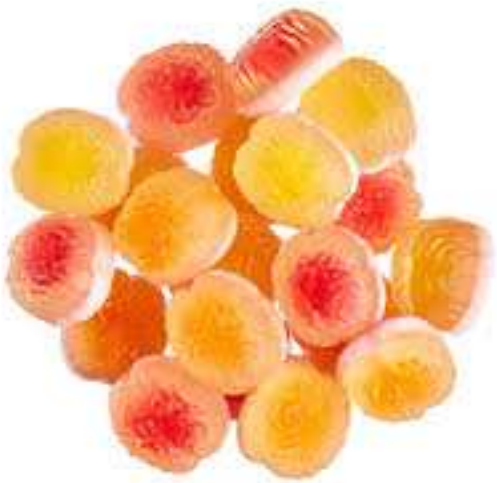

24:4 = **6**

Quatre enfants se partagent équitablement **24 bonbons**.

Combien chacun en a-t-il ?

30 secondes

16. **C**

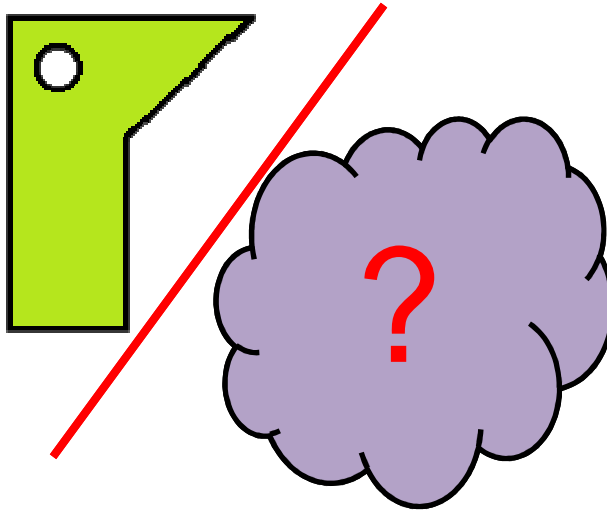

Le symétrique de la figure par rapport à la droite est caché.

Quelle est la bonne figure?

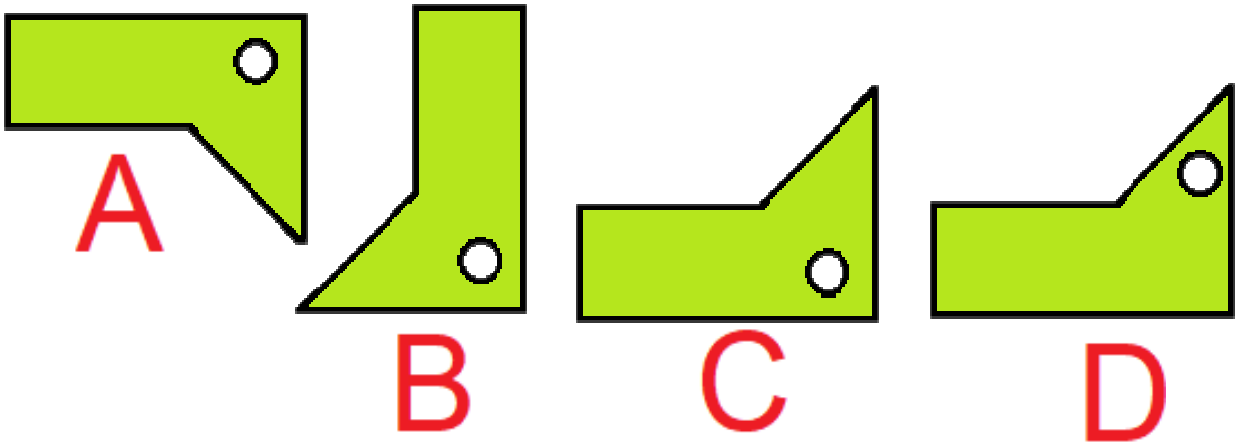

20 secondes

17.

13+7+5+25+2=**52**

2 + 13 + 5 + 7 + 25

40 secondes

18.

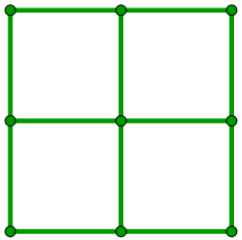

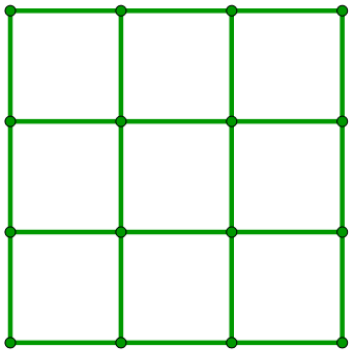

9+4+1 = **14**

Un quadrillage de 2×2 contient 5 carrés

Combien de carrés en tout contient un quadrillage de 3×3 ?

15 secondes

19.

1009

2018 : 2

25 secondes

20. **1**

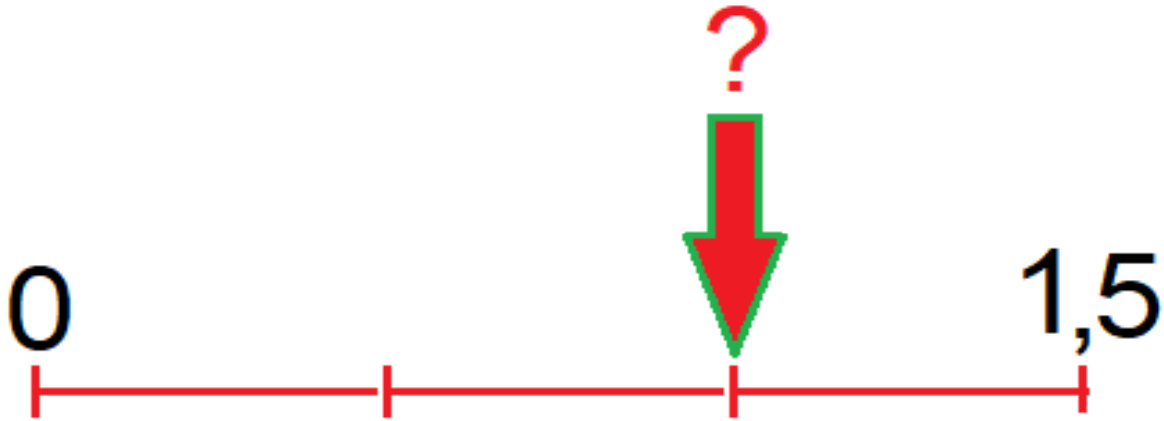

Quel nombre correspond à la flèche ?

20 secondes

21.

2 010 080

Ecris en chiffres :

Deux millions dix mille quatre-vingts

20 secondes

22.

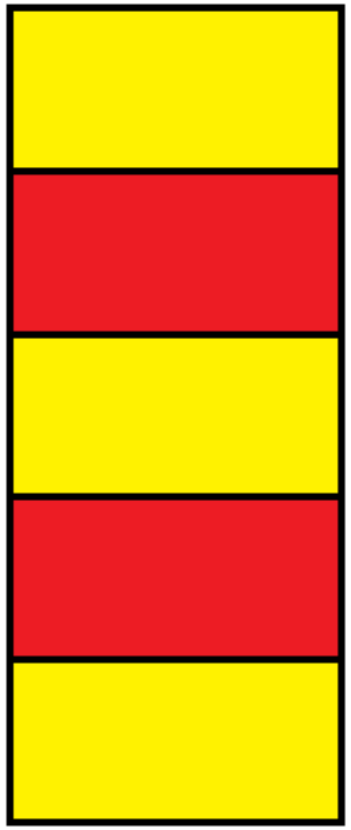

$$\frac{2}{5}$$

Quelle est la fraction de briques rouges ?

30 secondes

23.

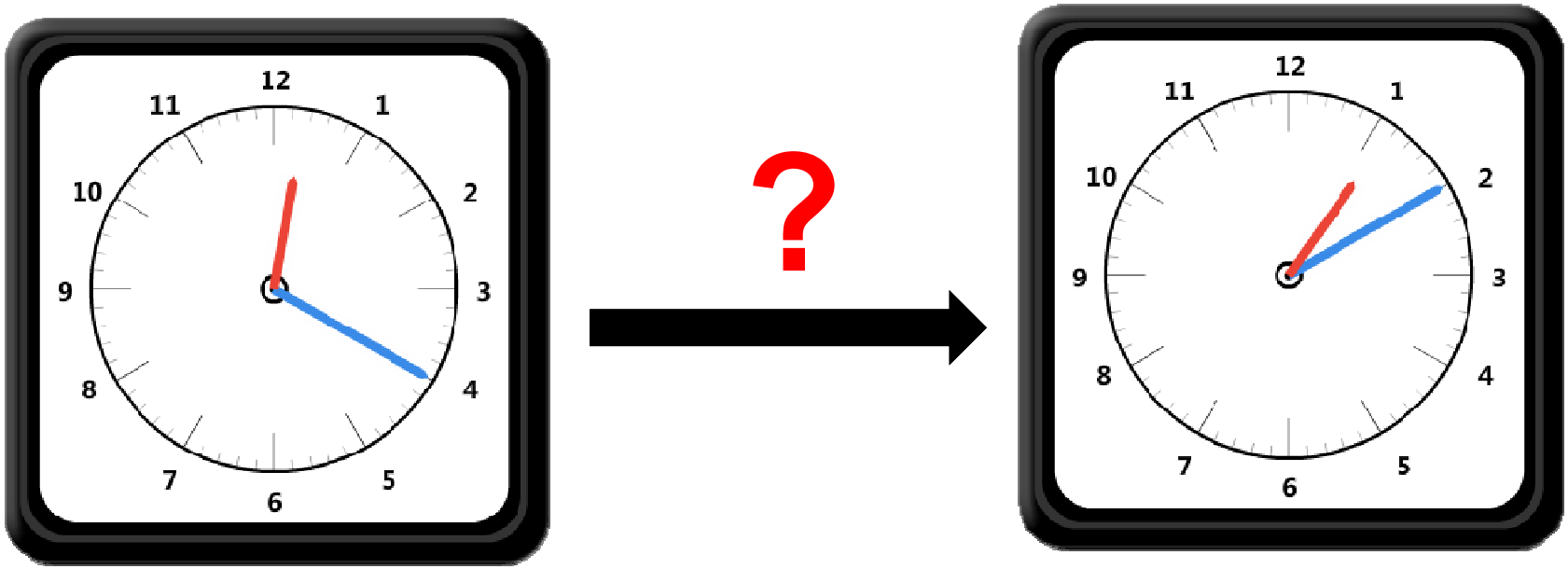

50 min

L'émission *Tata'u Upo'o* commence à **midi 20** et se termine à **13h10**

Quelle est sa durée?

12h20 **13h10**

30 secondes

24.

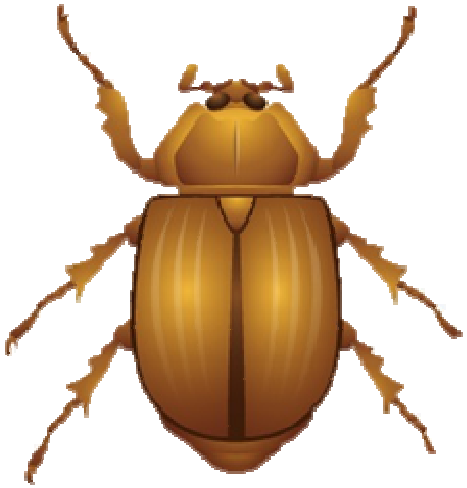

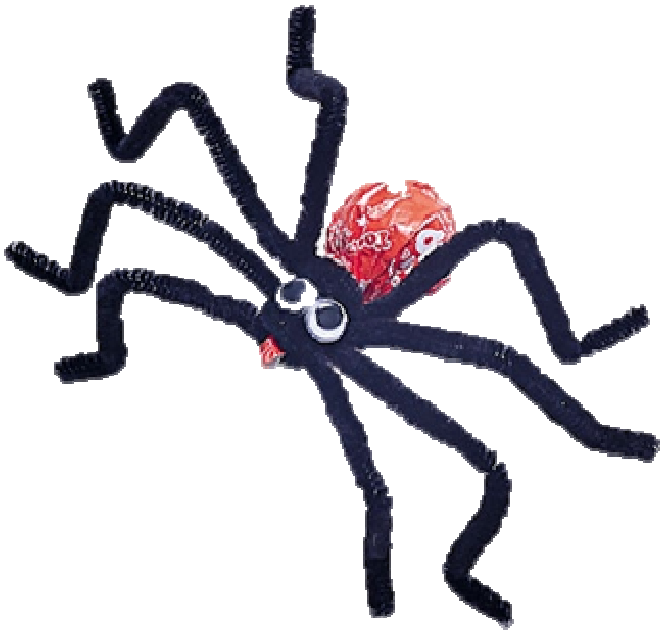

$2\times8 + 3\times6 = \mathbf{34}$

2 araignées, 3 scarabées,
combien cela fait-il de pattes ?

15 secondes

25.

1200

$$30 \times 40$$

30 secondes

26. **14**

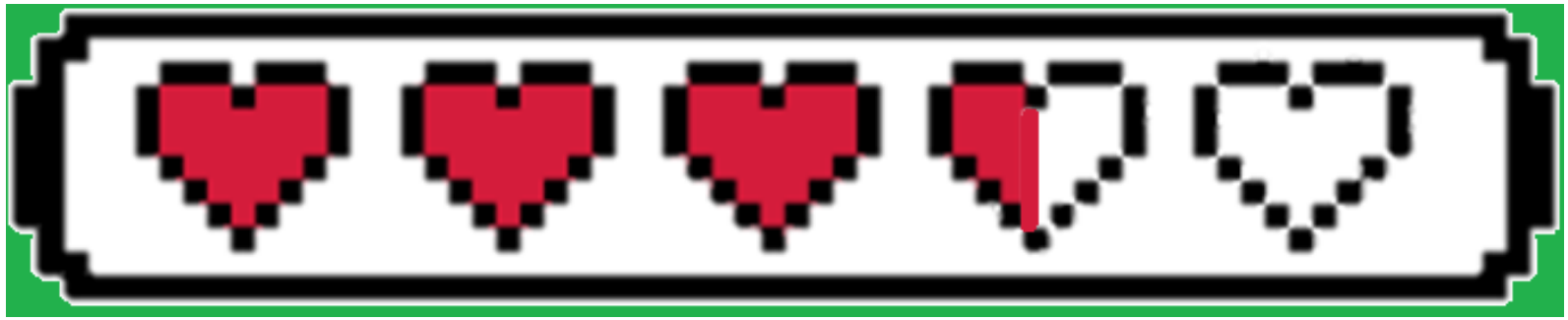

J’ai 20 points de vie quand la jauge est pleine.

Combien de points de vie il me reste ?

30 secondes

27.

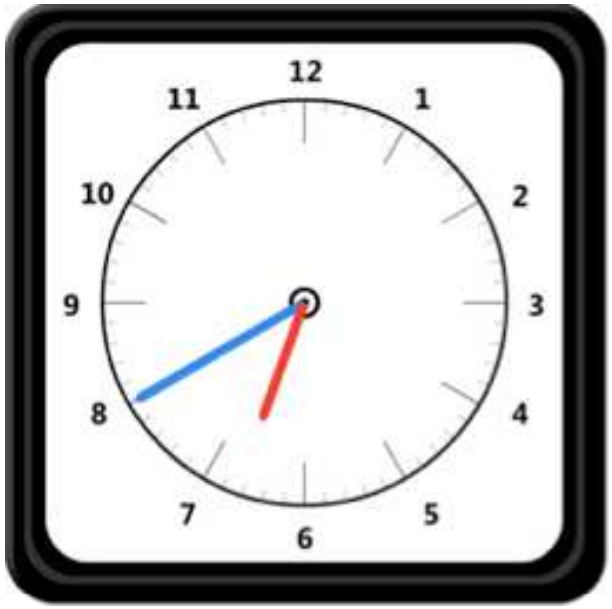

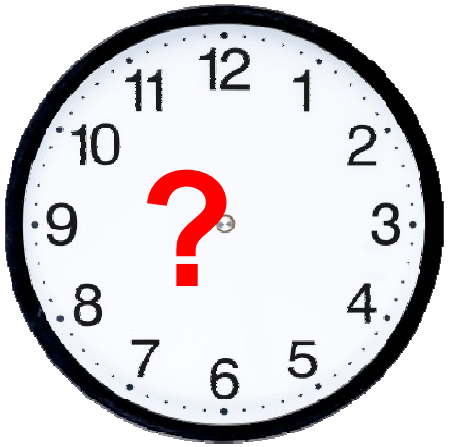

7h25

Teva part à :

Il marche pendant ¾ d'heure.

A quelle heure arrive-t-il ?

28.

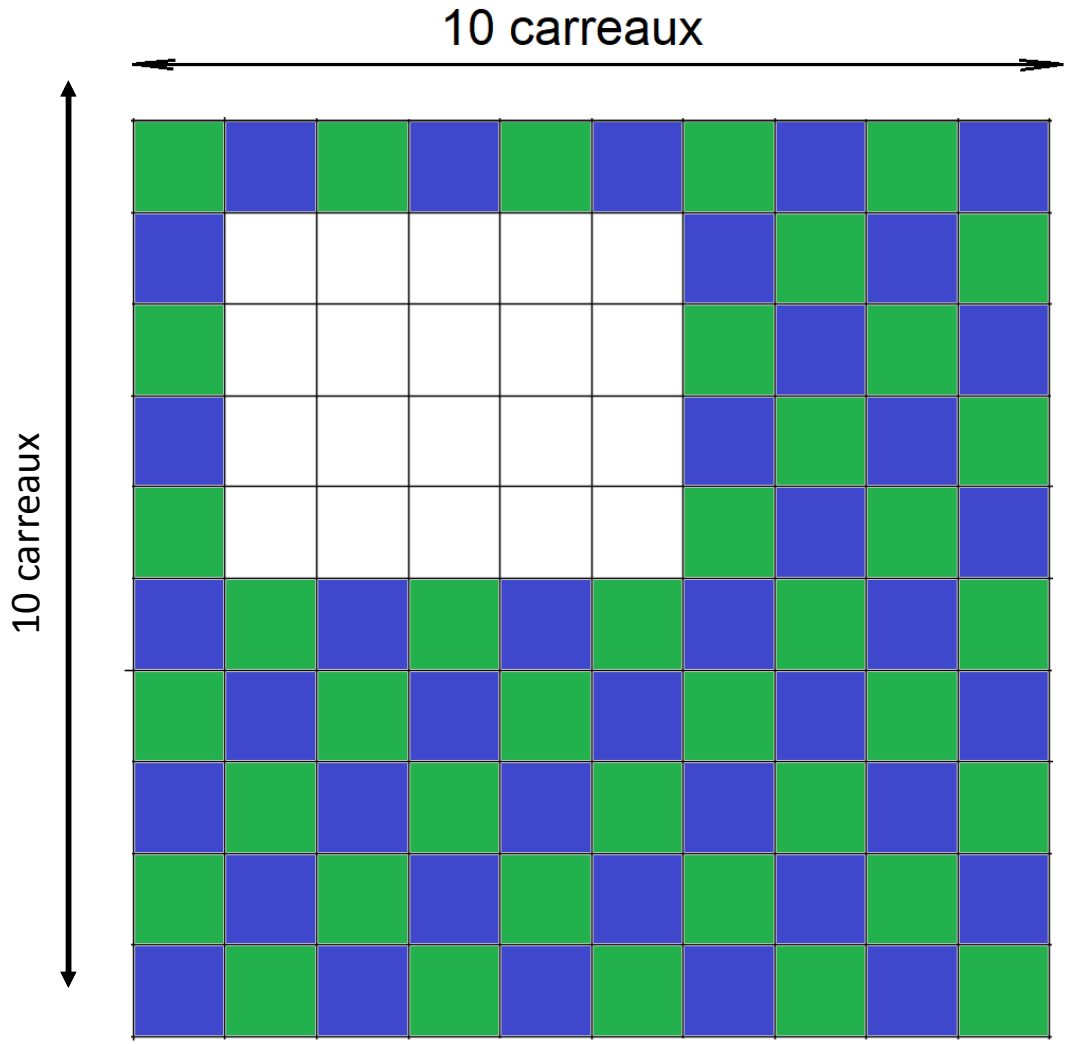

$100 - 5 \times 4 = \mathbf{80}$

20 secondes

Dans ce quadrillage, combien de cases sont coloriées ?

30 secondes

29.

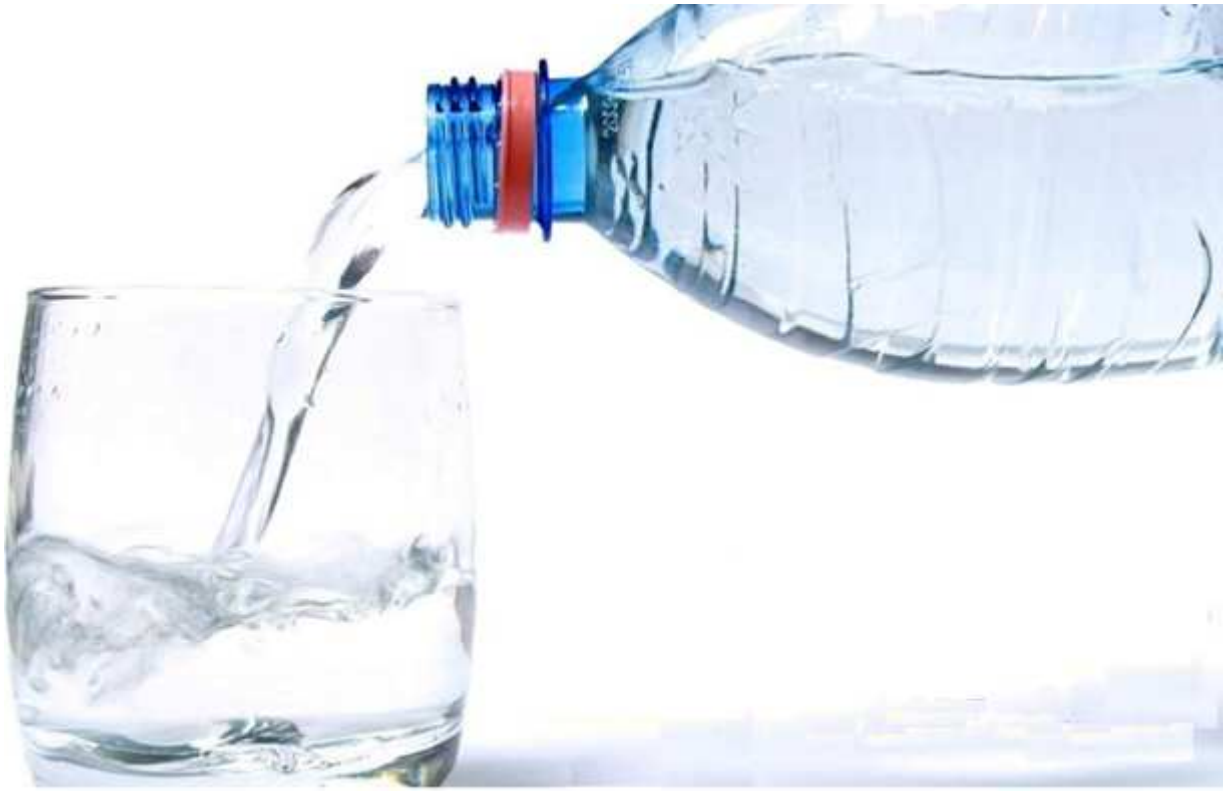

6 verres

Combien de verres de 25 cL peut-on remplir avec une bouteille de 1,5 L ?

7+11 = **18**

20 secondes

30.

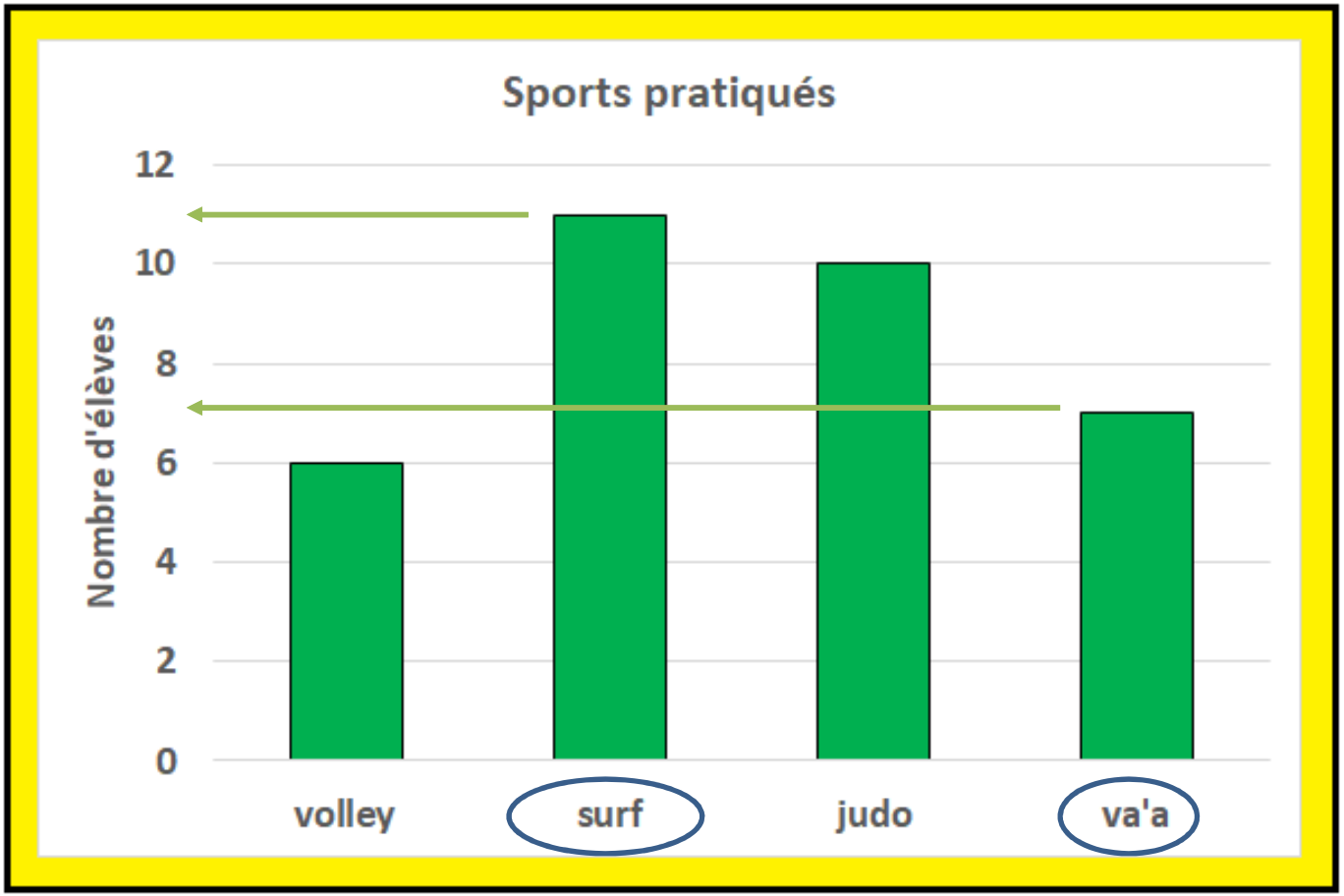

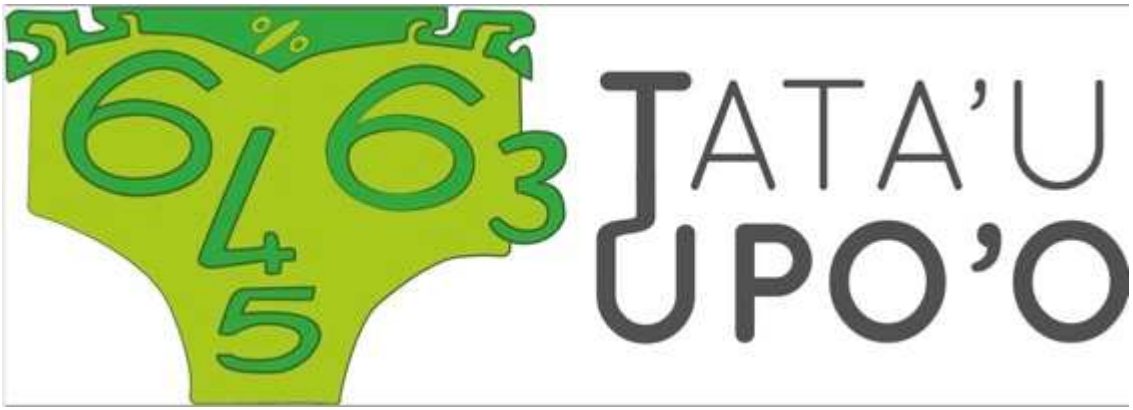

Combien d'élèves pratiquent un sport nautique ?

Merci pour votre participation